Mesures de périmètres

Indique le périmètre des rectangles suivants :

Attention, les mesures indiquées ne sont pas réelles !

1)

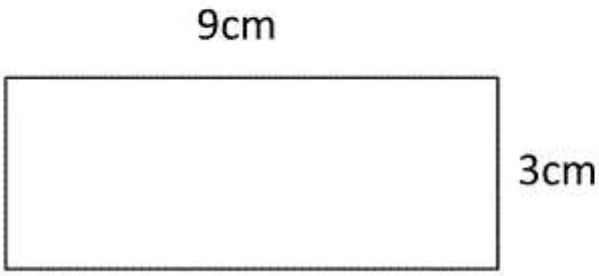

Périmètre = _____ cm

2)

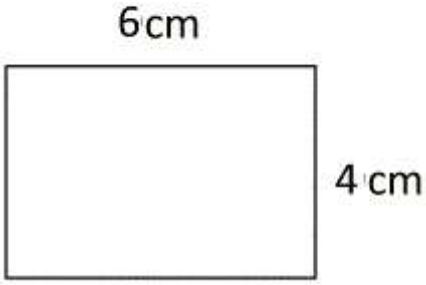

Périmètre = _____ cm

3)

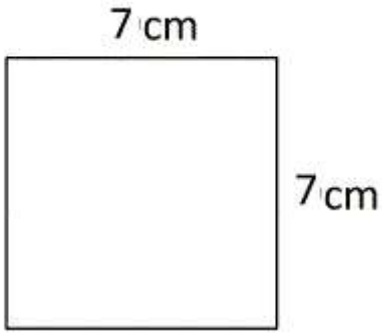

Périmètre = _____ cm

4)

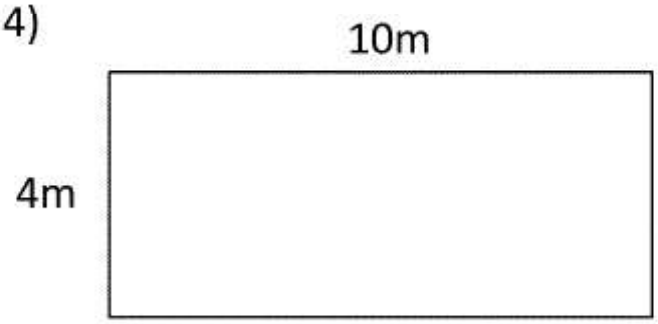

Périmètre = _____ m

5)

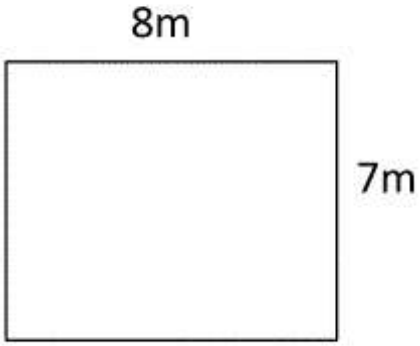

Périmètre = _____ m

6)

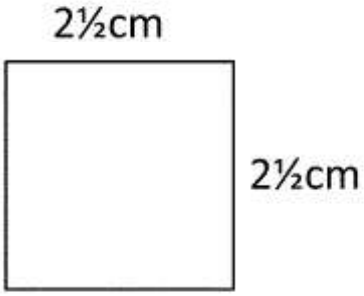

Périmètre = _____ cm

Mesures de périmètres

Indique le périmètre des figures suivantes :

il faut d'abord calculer les mesures manquantes.

Attention, les mesures indiquées ne sont pas réelles !

1)

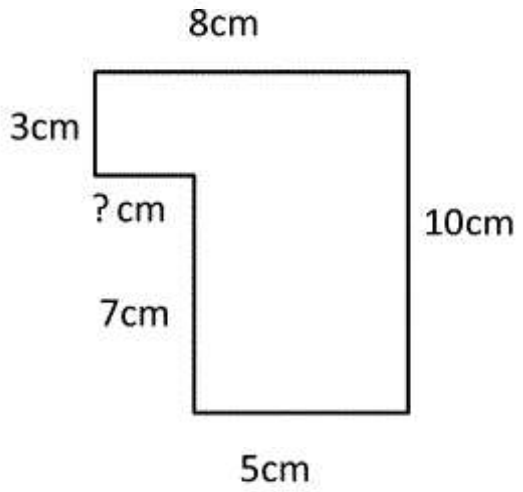

Périmètre = _____ m

2)

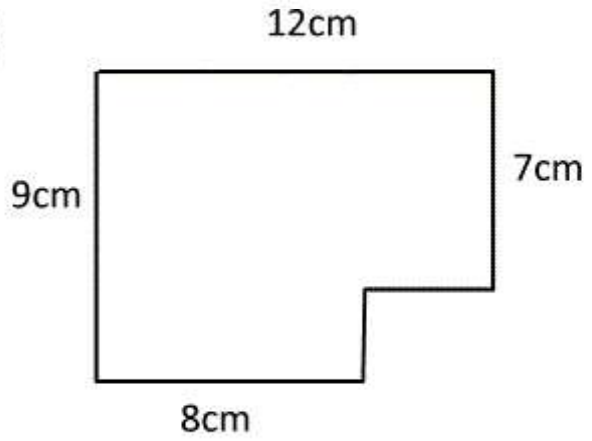

Périmètre = _____ cm

3)

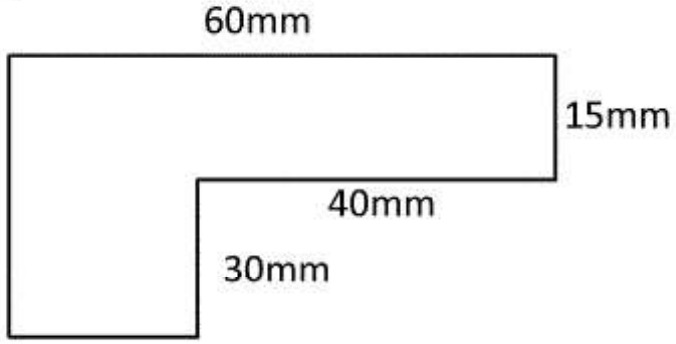

Périmètre = _____ mm

4)

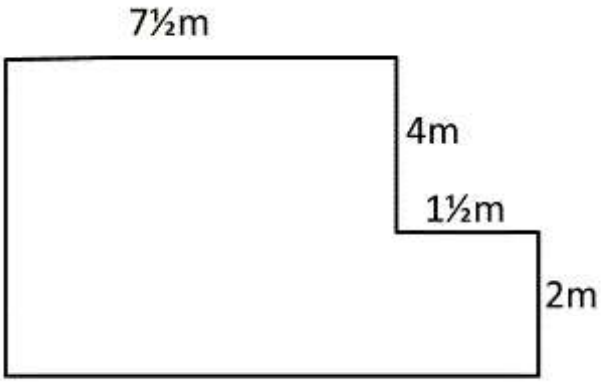

Périmètre = _____ m